QR Mäng

Mõõtühikud

QR Игра

Единицы измерения

4.klass

VVG

2015

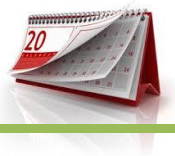

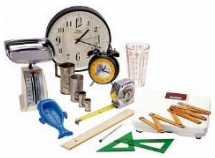

В какой группе только единицы длины?

21

23

7

96 часов – это…

21

17

16

Слово «скорость» на эстонском языке

19

23

9

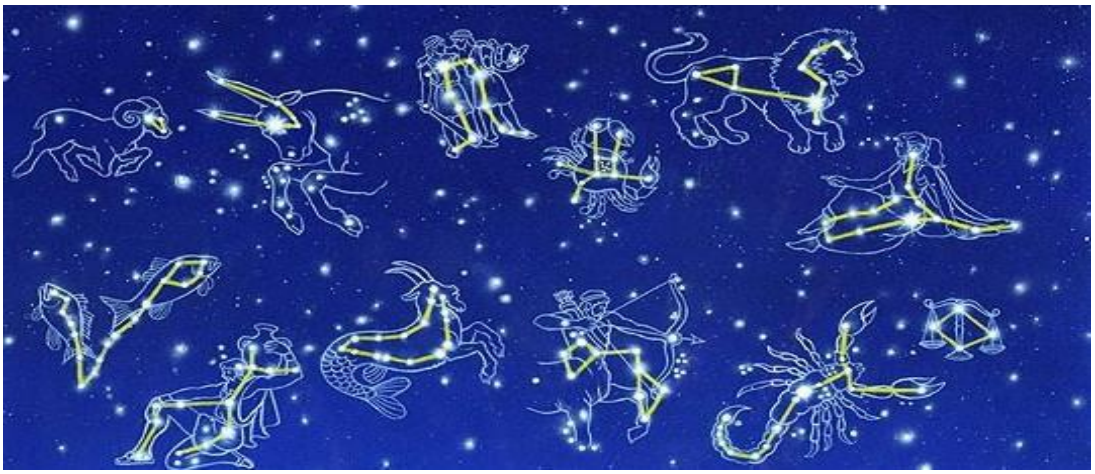

Какие единицы нужно использовать, чтобы измерить расстояние между созвездиями на картинке?

6

16

на самом деле расстояние измеряется в Световом годе а он равен:9 460 730 472 580 800 метрам

Сделай больше и выиграешь быстрее

3

12

17

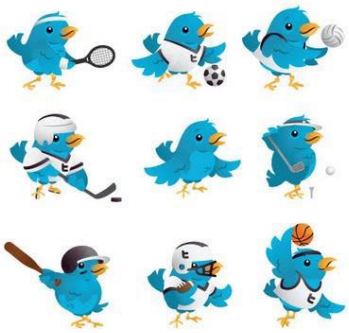

В Англии другие единицы измерения длины выбери какие

21

23

11

Какой единицей можно воспользоваться, чтобы измерить высоту нашей школы?

15

17

6

Единица времени, в 60 раз меньше часа

16

19

14

84 месяца – это

17

15

22

Самая маленькая единица массы.

19

21

4

Выразить в часах: 8 сут.

14

17

16

Выразить в метрах и миллиметрах: 45568 мм.

45 м 568 мм. → 15

45 м 68 мм. → 10

455 м 68 мм → 22

17 дней → 23

111 дней → 16

77дней → 20

Длина скорпиона достигает 18 см, а их предки – ракоскорпионы были в 10 раз длиннее. На сколько современные скорпионы меньше своих вымерших предков?

13

10

22

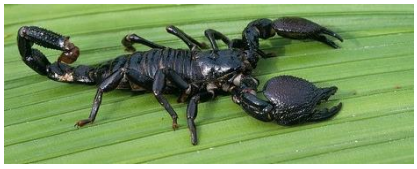

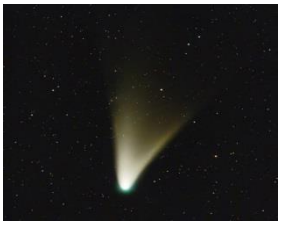

За 5 последних лет астрономами было обнаружено 53 кометы. Три года по 11 комет. Сколько комет обнаружили за два последних года?

33 кометы → 21

20 комет → 11

42 кометы → 19

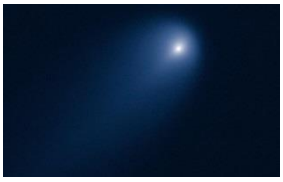

На Северном полюсе полярная ночь длится 176 суток. Сколько это полных недель?

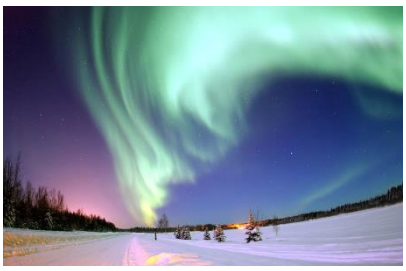

13

15

6

Ежедневно на Землю падает 2000 т пыли и пепла от сгоревших метеоритов. Сколько тонн пыли и пепла упадёт на Землю за неделю?

6

17

24

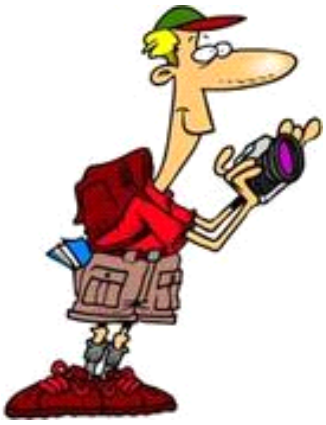

Турист шёл 2 часа со скоростью 6 км/ч. Сколько км прошёл турист? Выбери решение.

6+2 → 23

6 км/ч : 2 → 21

2ч * 6км/ч → 7

В кошельке у Миши лежат 3 купюры по 5 евро и 4 монеты по 1 евро. Сколько денег у Миши?

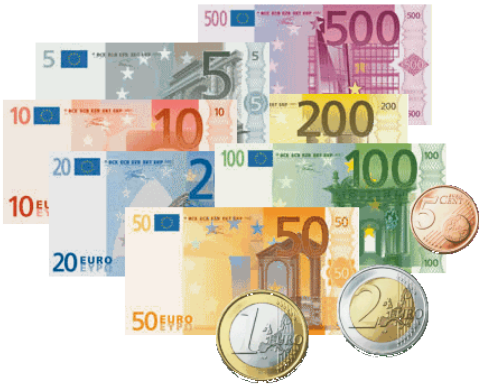

19

5

16

Выразить в сутках: 168 ч.

7 сут. → 7

5 сут. → 23

8 сут. → 19

Какой единицей можно воспользоваться, чтобы измерить толщину книги?

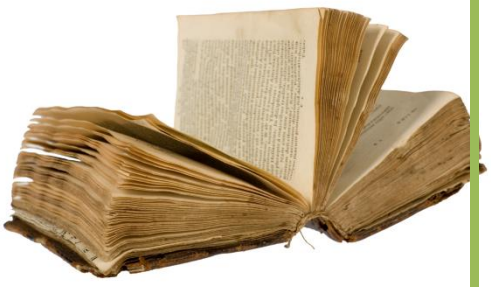

18

8

13

Выразить в сантиметрах и миллиметрах: 1009 мм.

100 см 90 мм. → 21

100 см 9 мм → 7

10 м 9 мм → 19

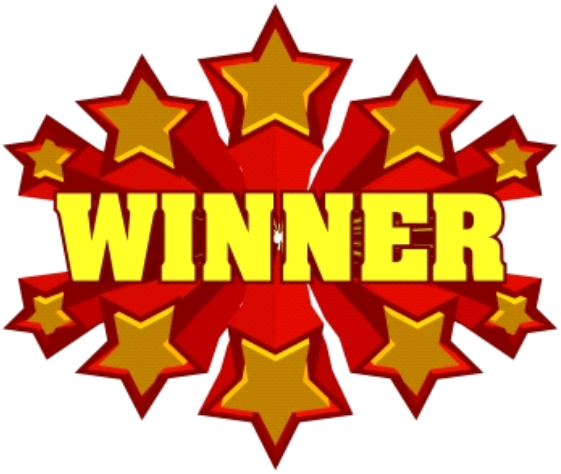

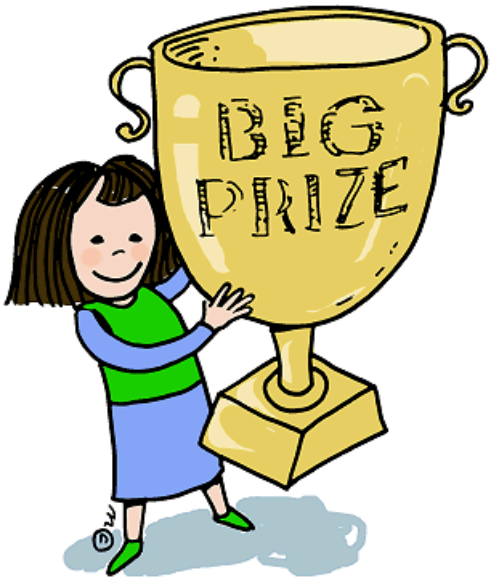

Tubli sa oled võitja!

ТЫ победитель!